Elektrische Grundschaltungen
Baue die Schaltung nach und probiere sie aus. Zeichne dann einen Schaltplan. Wo kann diese Schaltung eingesetzt werden?

Schaltung 1

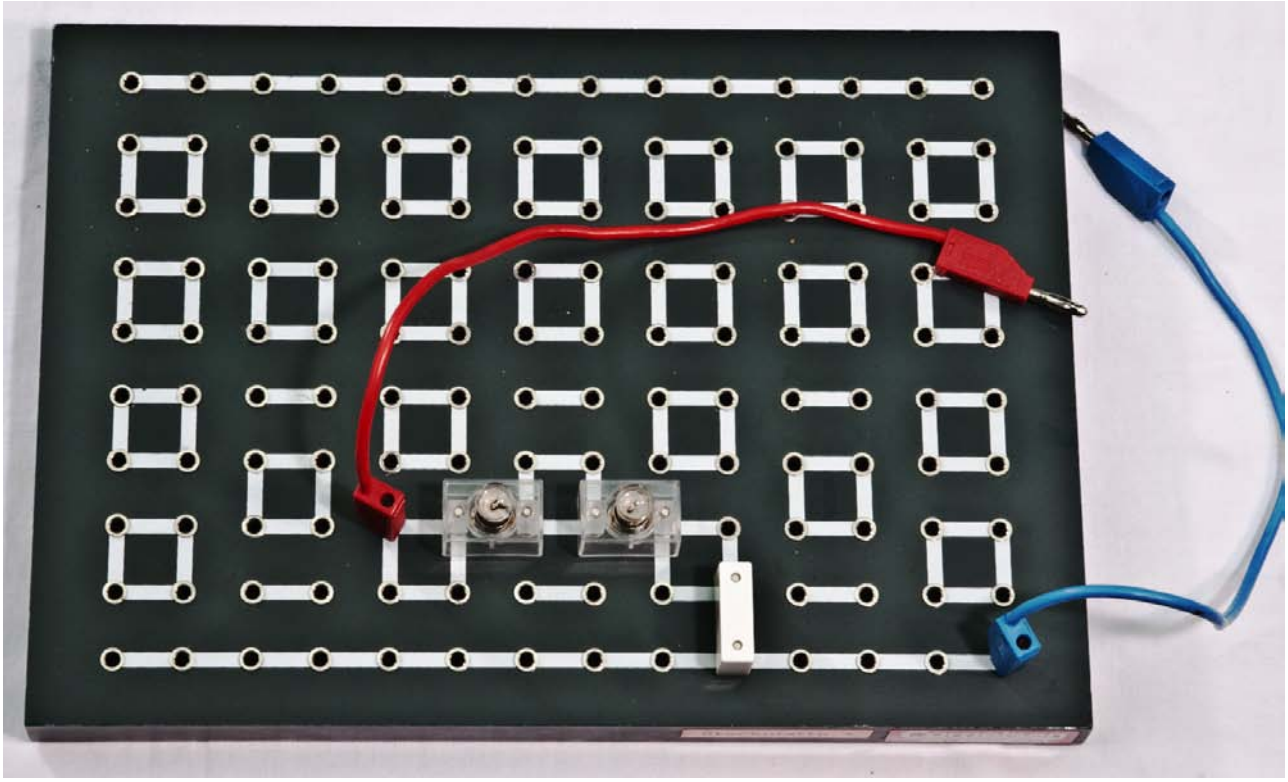

Schaltung 2

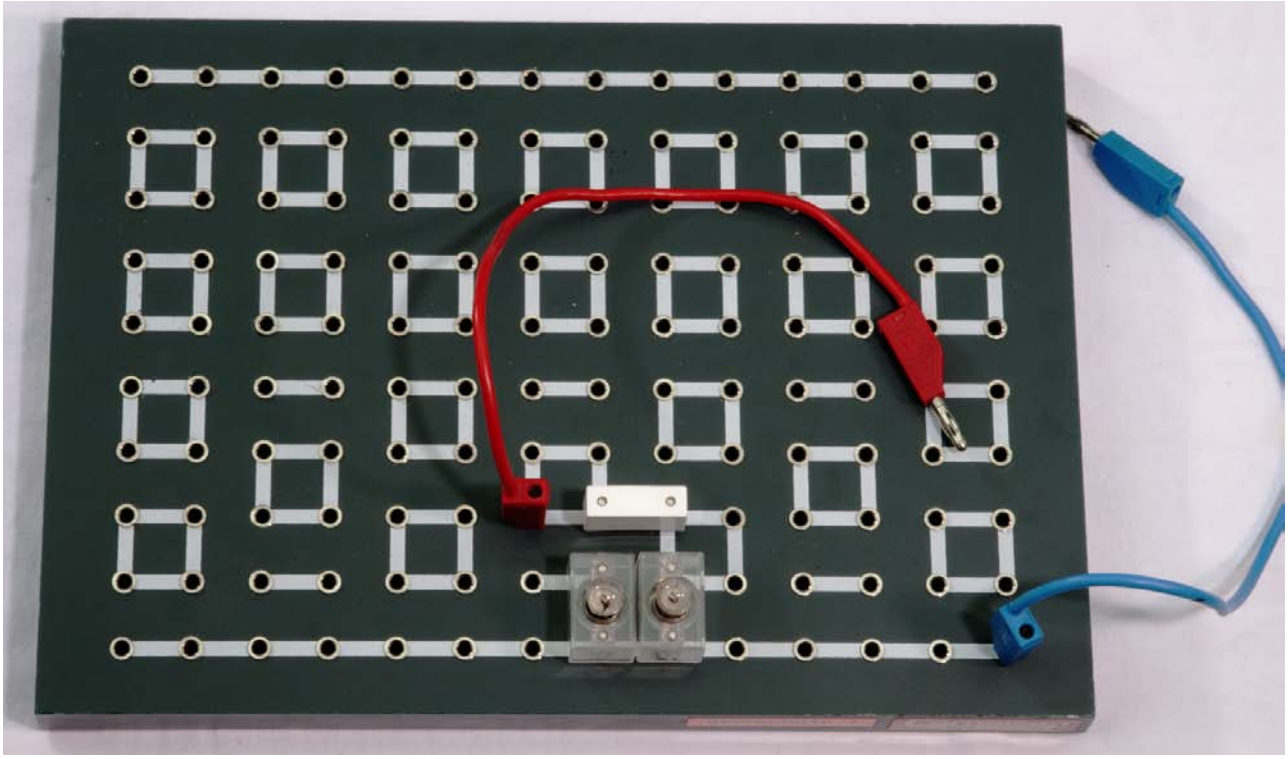

Elektrische Grundschaltungen
Baue die Schaltung nach und probiere sie aus. Zeichne dann einen Schaltplan. Wo kann diese Schaltung eingesetzt werden?

Schaltung 3

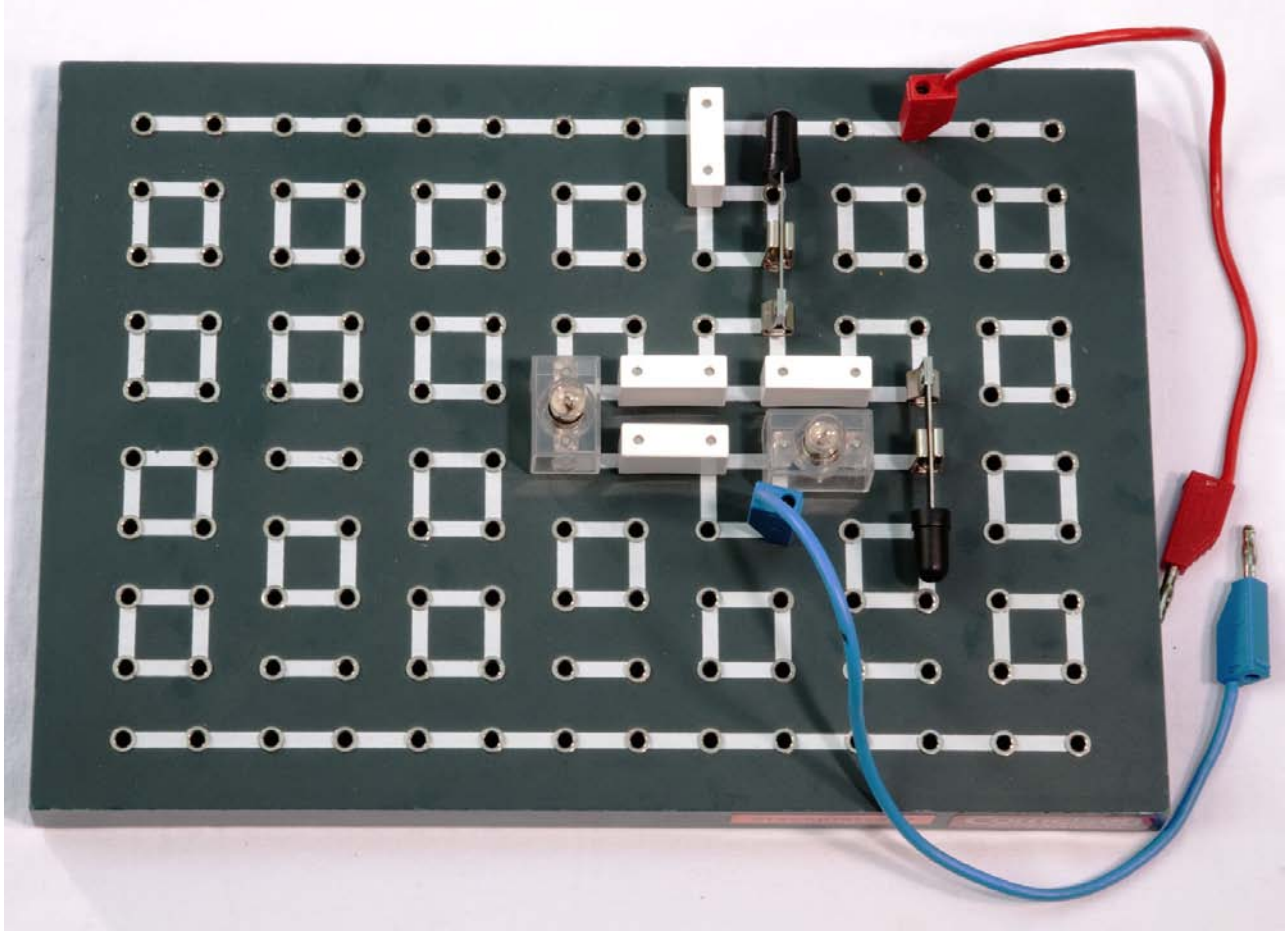

Schaltung 4

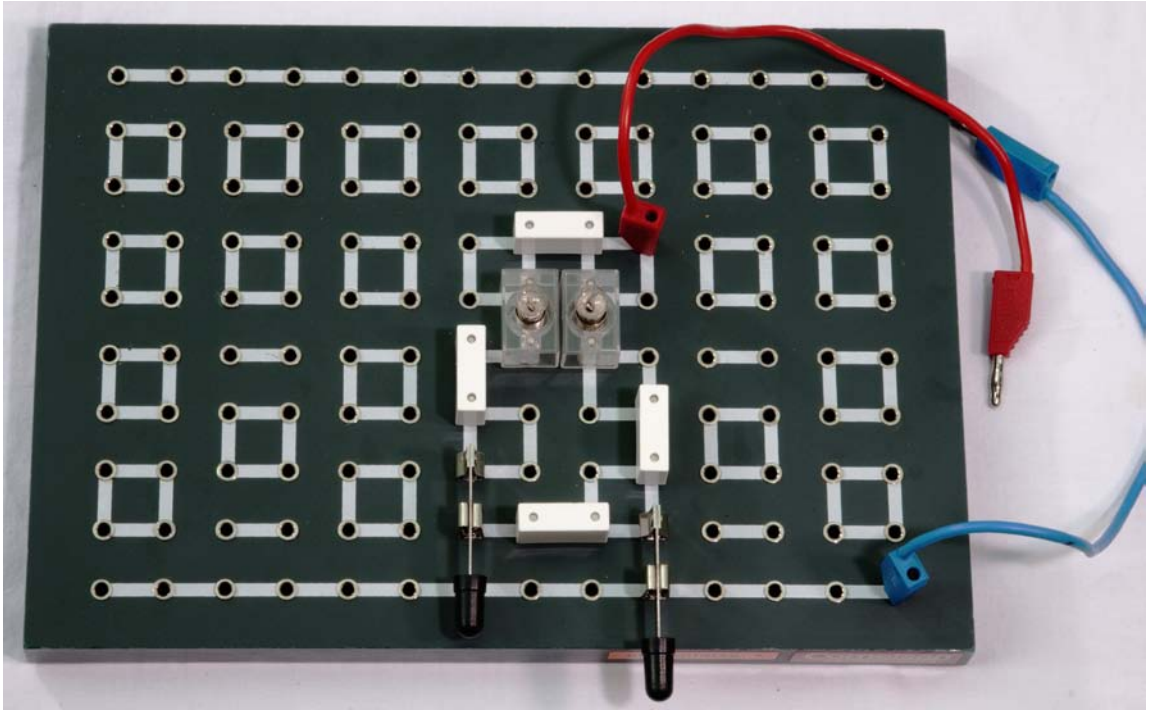

Elektrische Grundschaltungen
Baue die Schaltung nach und probiere sie aus. Zeichne dann einen Schaltplan. Wo kann diese Schaltung eingesetzt werden?

Schaltung 5

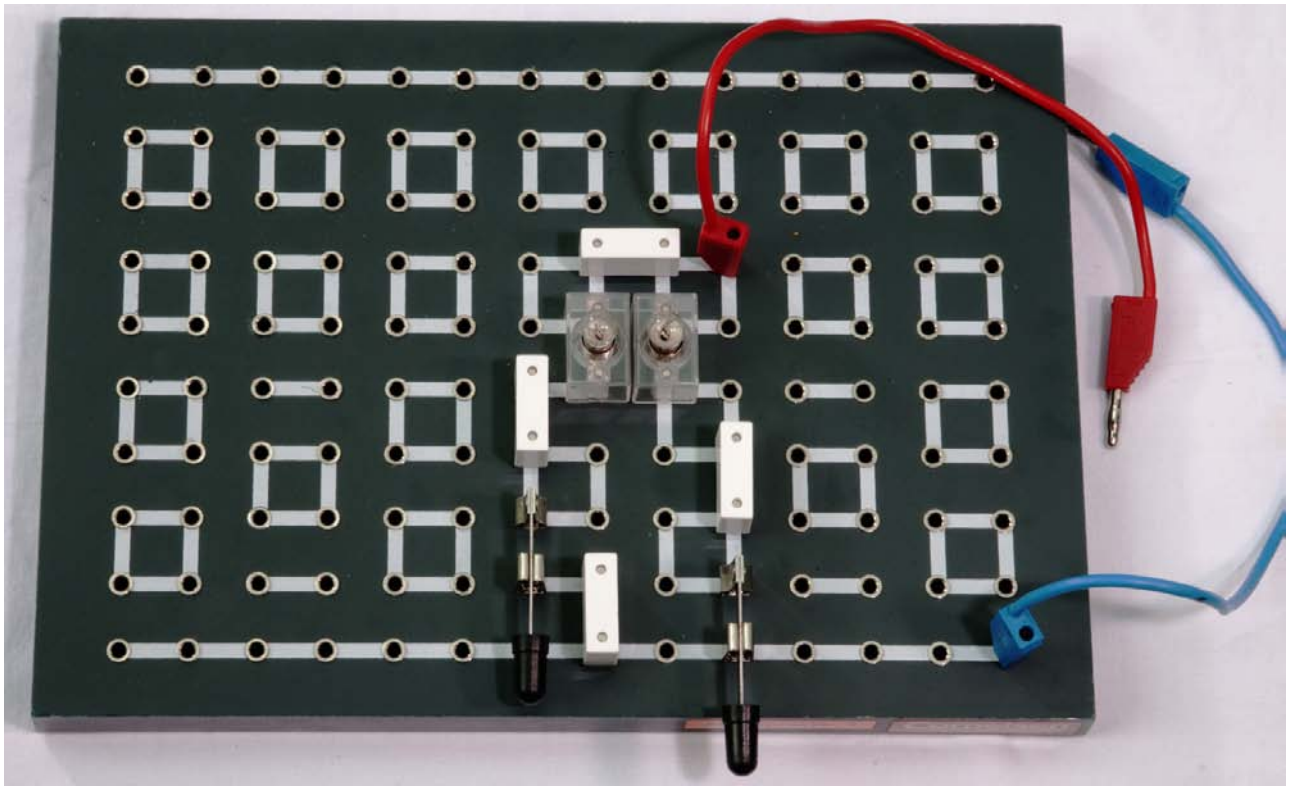

Schaltung 6

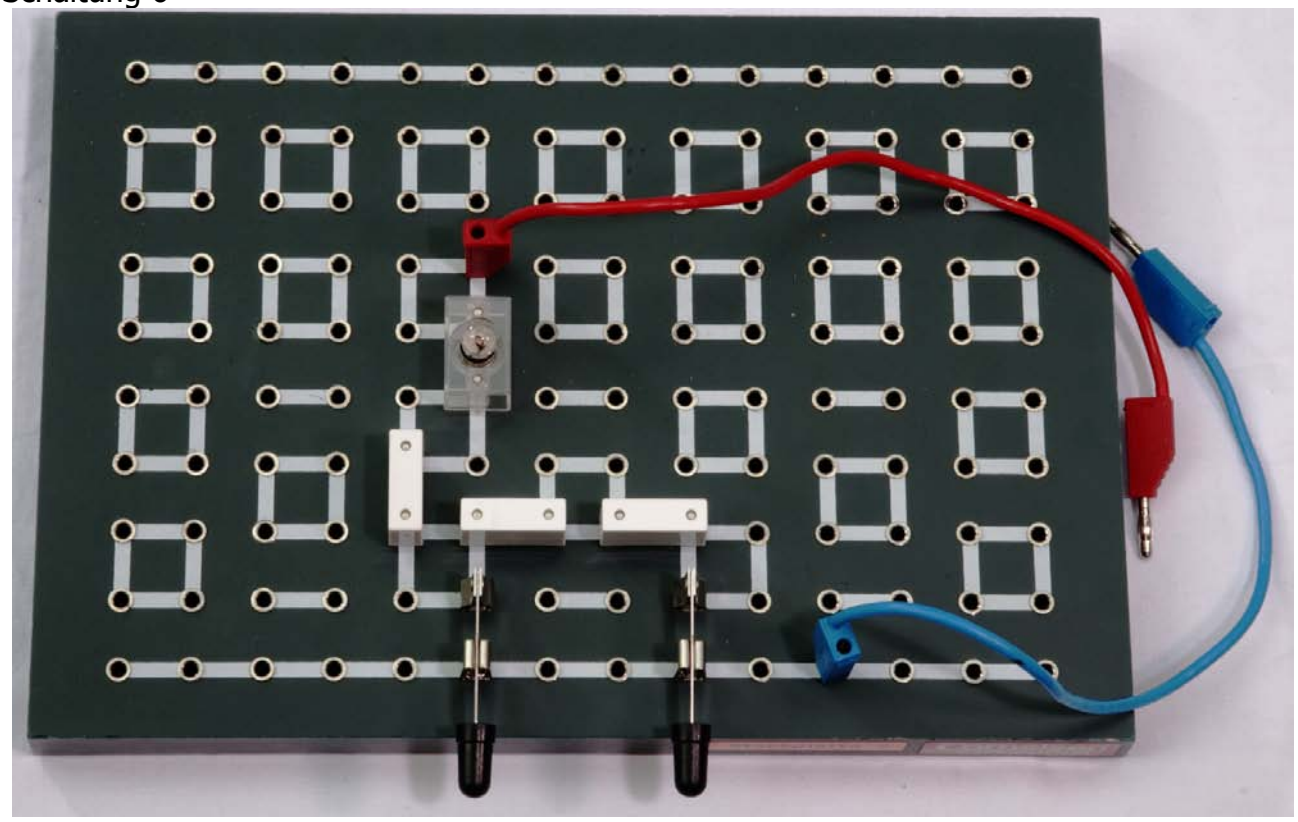

Elektrische Grundschaltungen
Baue die Schaltung nach und probiere sie aus. Zeichne dann einen Schaltplan. Wo kann diese Schaltung eingesetzt werden?

Schaltung 7

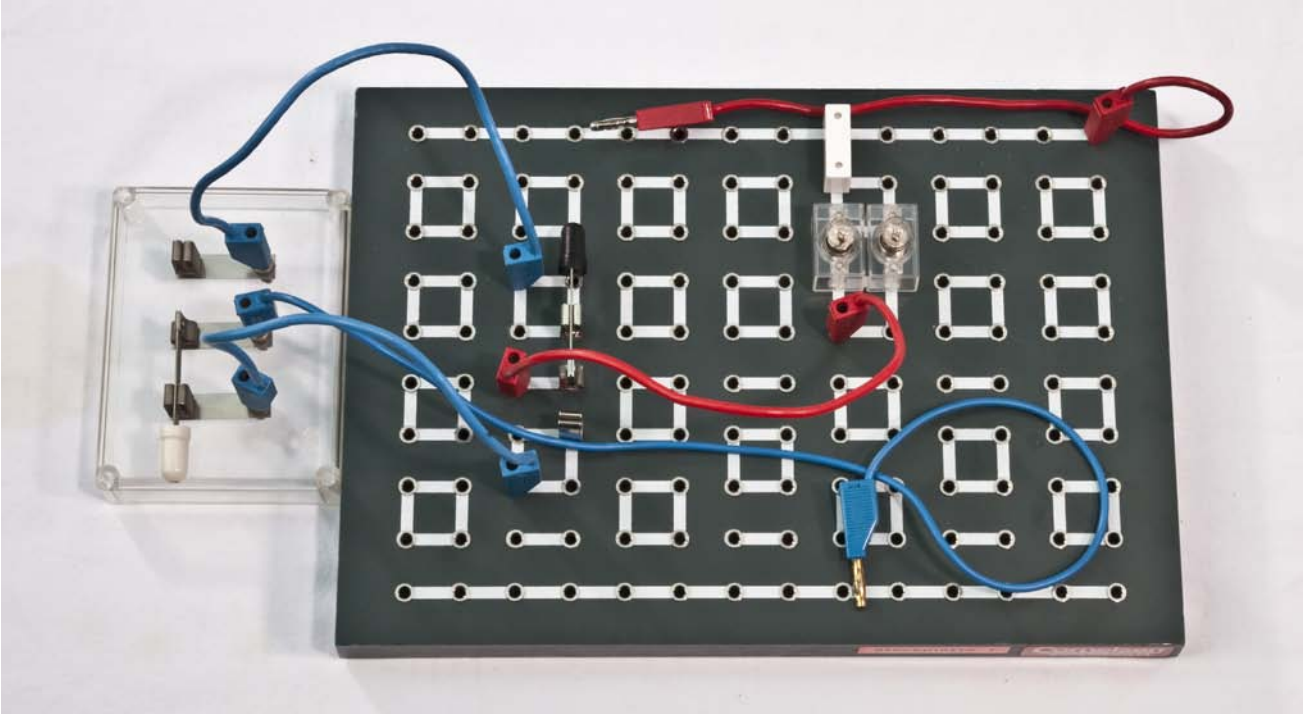

Schaltung 8

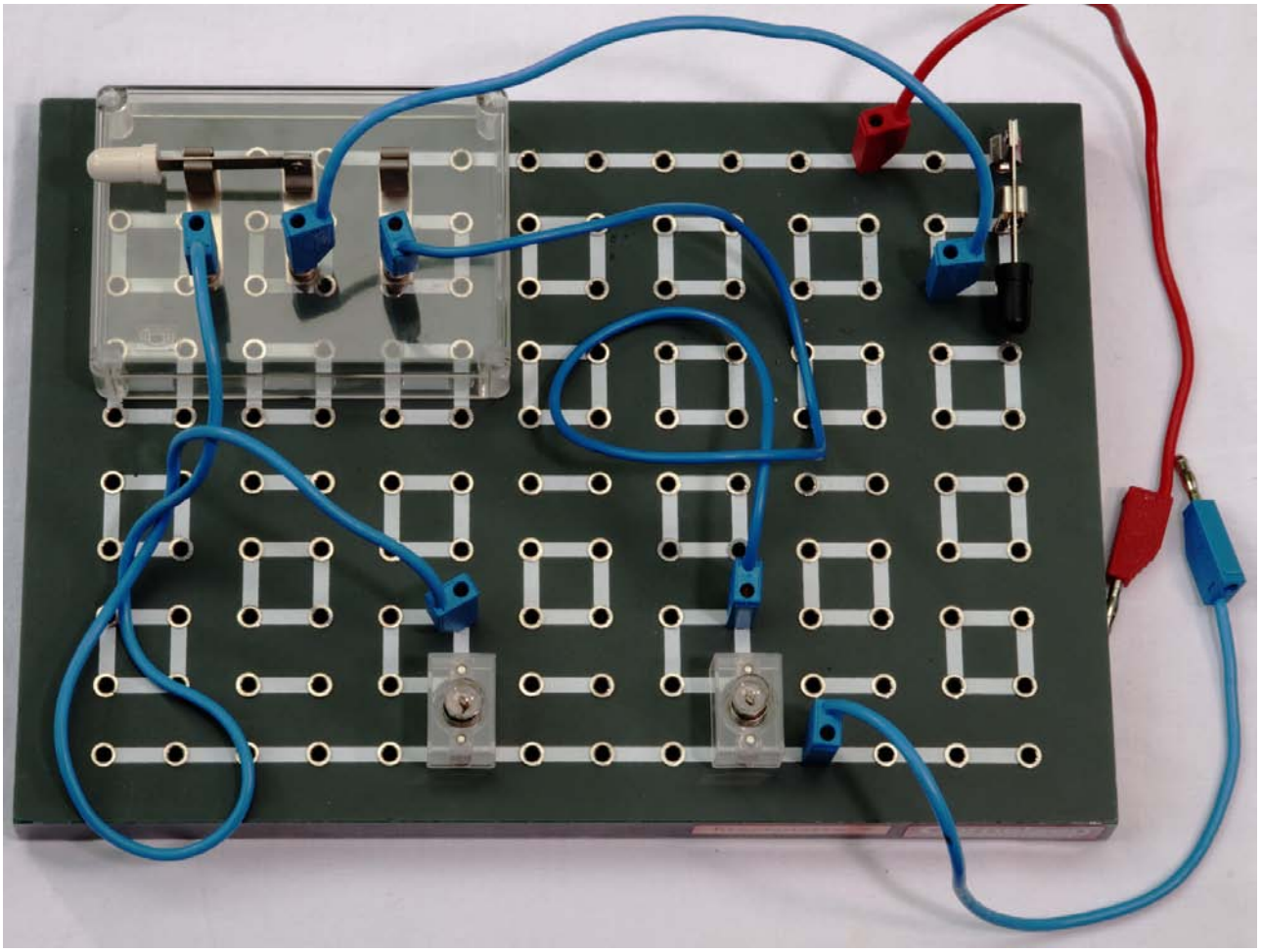

Elektrische Grundschaltungen
Baue die Schaltung nach und probiere sie aus. Zeichne dann einen Schaltplan. Wo kann diese Schaltung eingesetzt werden?

Schaltung 9

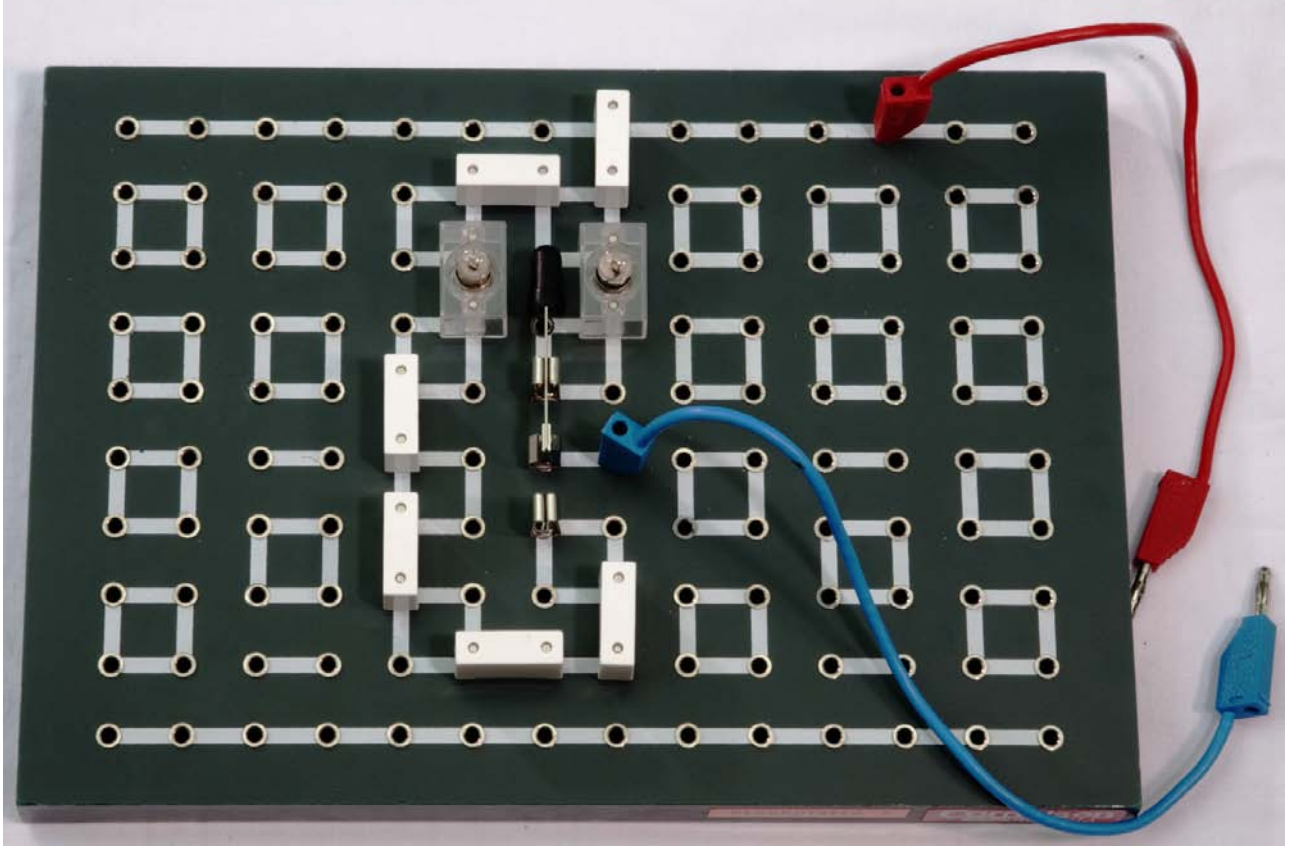

Schaltung 10

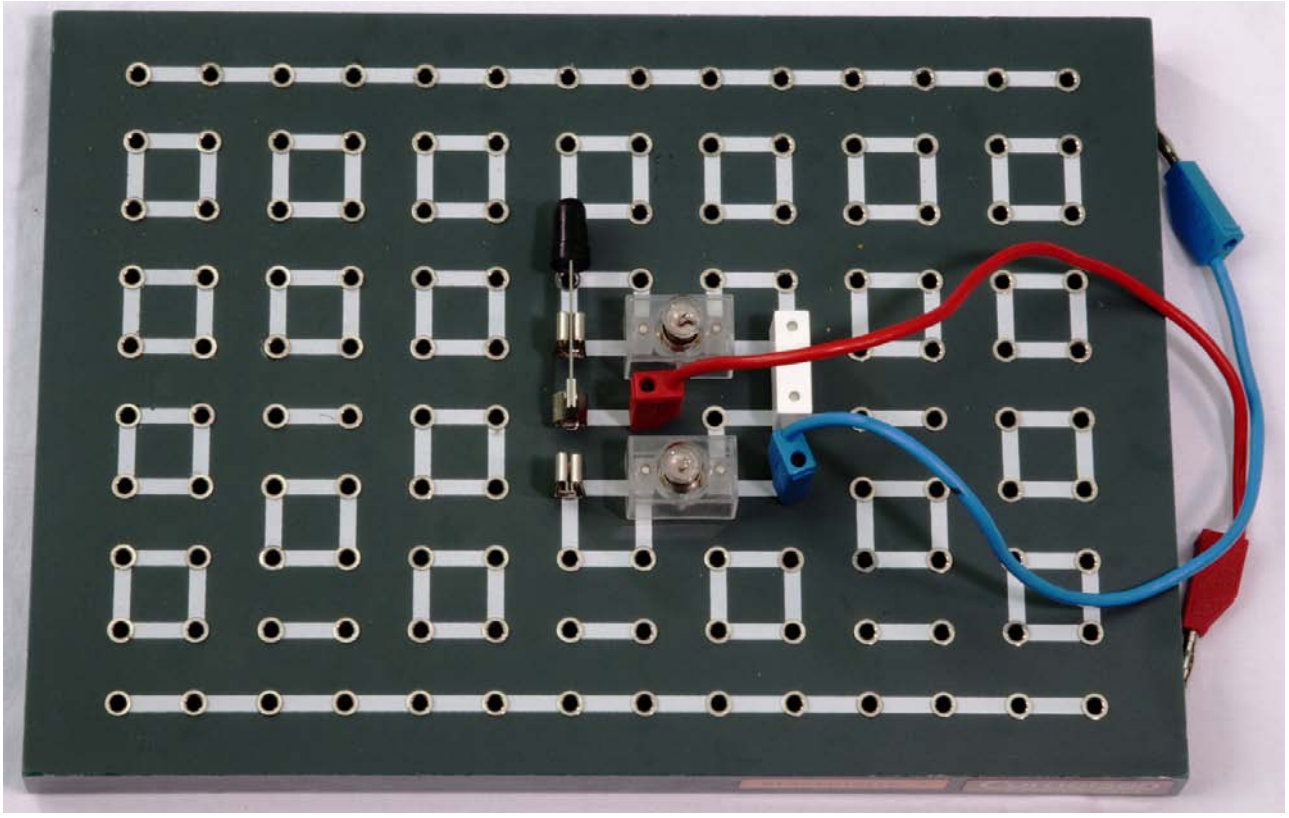

Elektrische Grundschaltungen
Baue die Schaltung nach und probiere sie aus. Zeichne dann einen Schaltplan. Wo kann diese Schaltung eingesetzt werden?

Schaltung 11

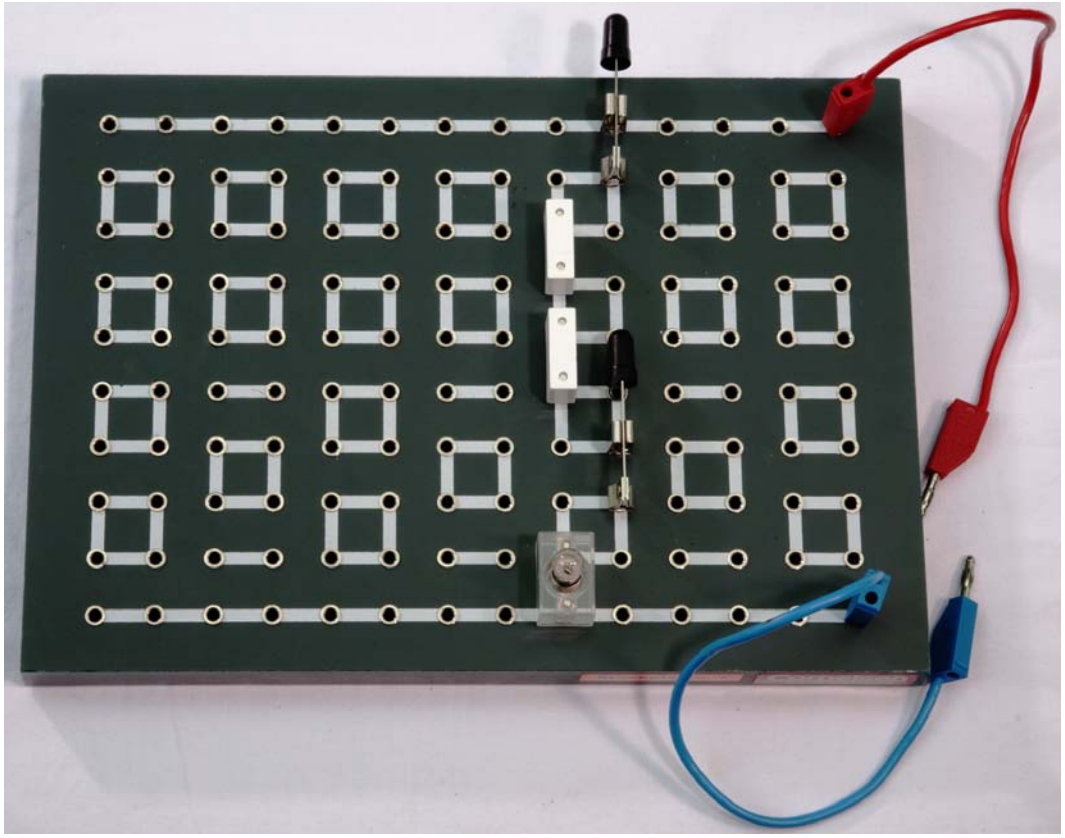

Schaltung 12

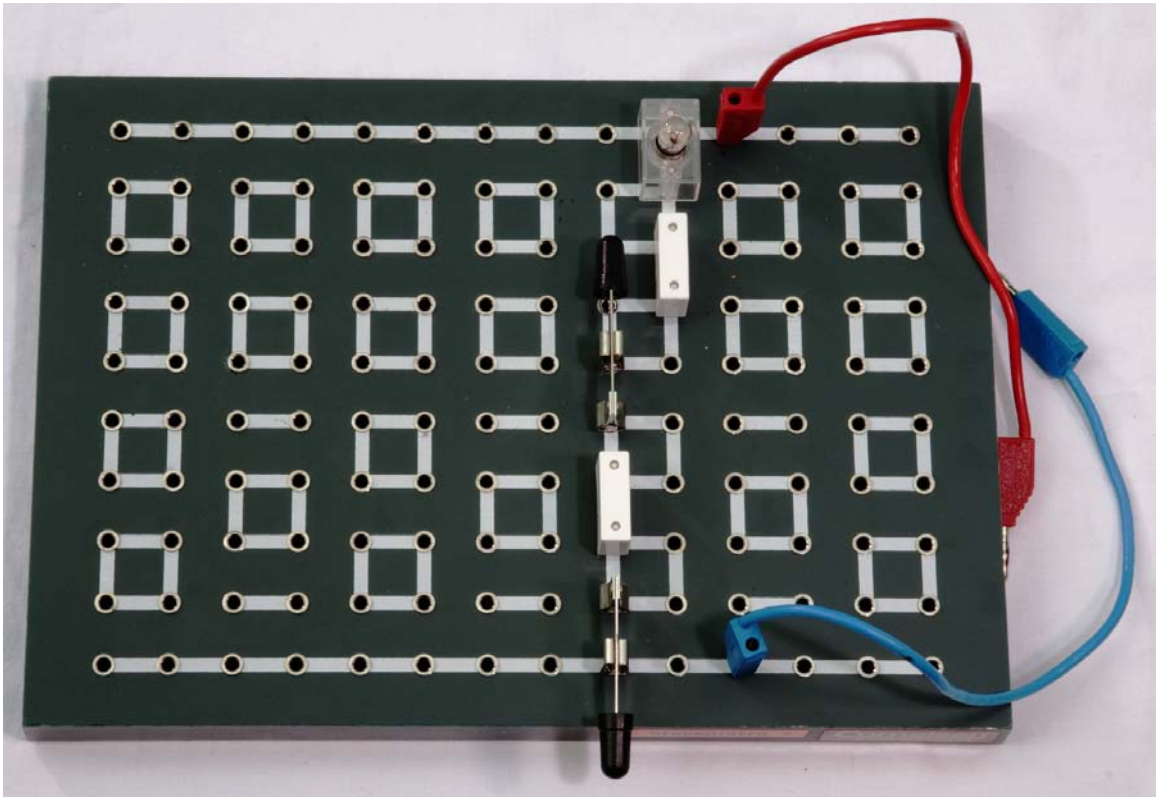

Elektrische Grundschaltungen
Baue die Schaltung nach und probiere sie aus. Zeichne dann einen Schaltplan. Wo kann diese Schaltung eingesetzt werden?

Schaltung 13

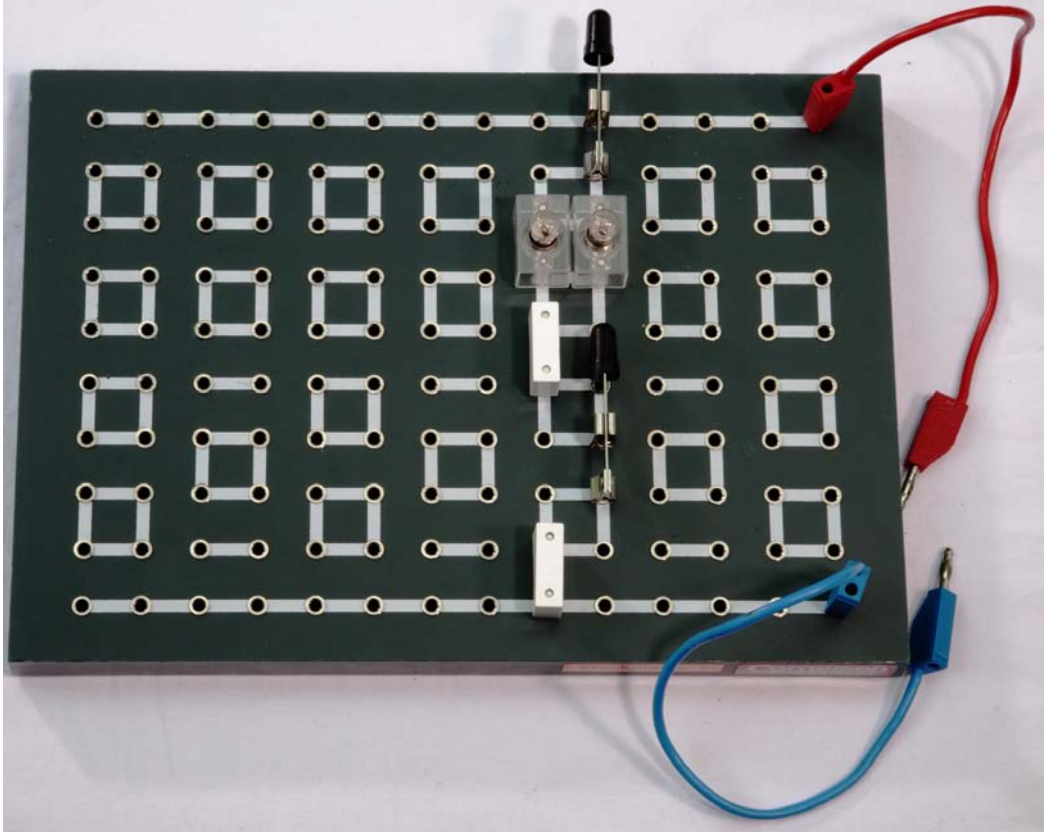

Schaltung 14

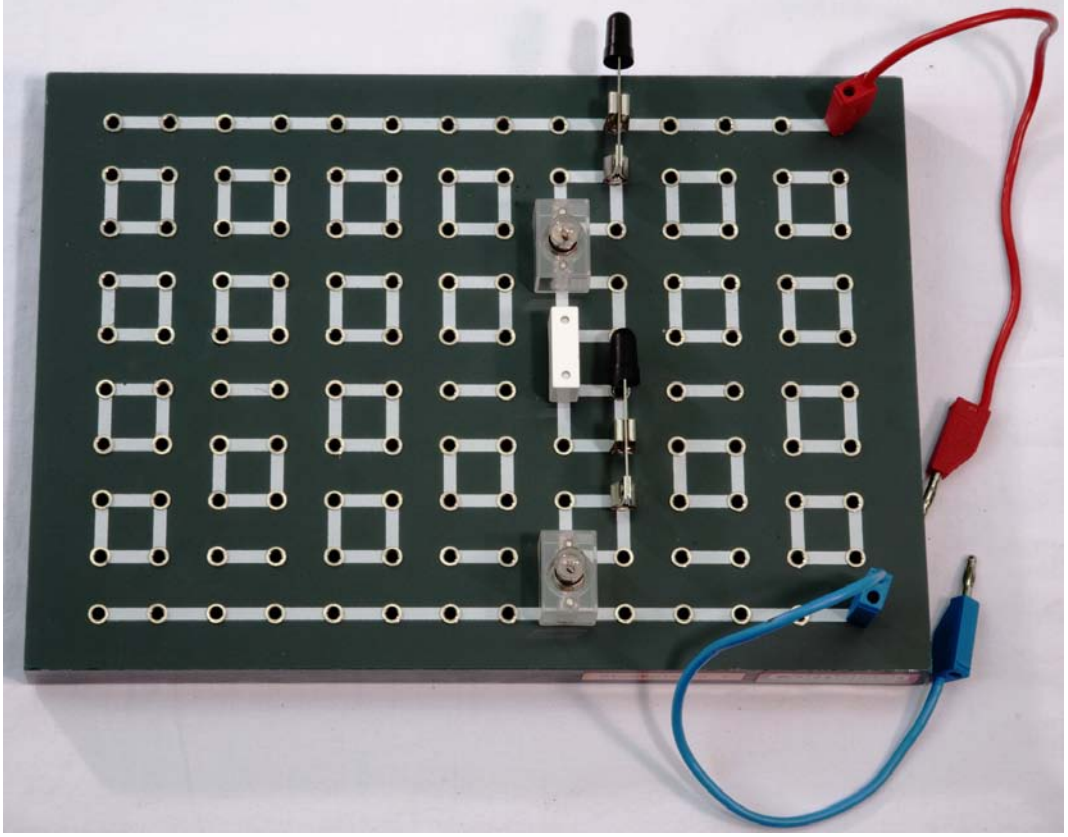

Elektrische Grundschaltungen
Baue die Schaltung nach und probiere sie aus. Zeichne dann einen Schaltplan. Wo kann diese Schaltung eingesetzt werden?

Schaltung 15

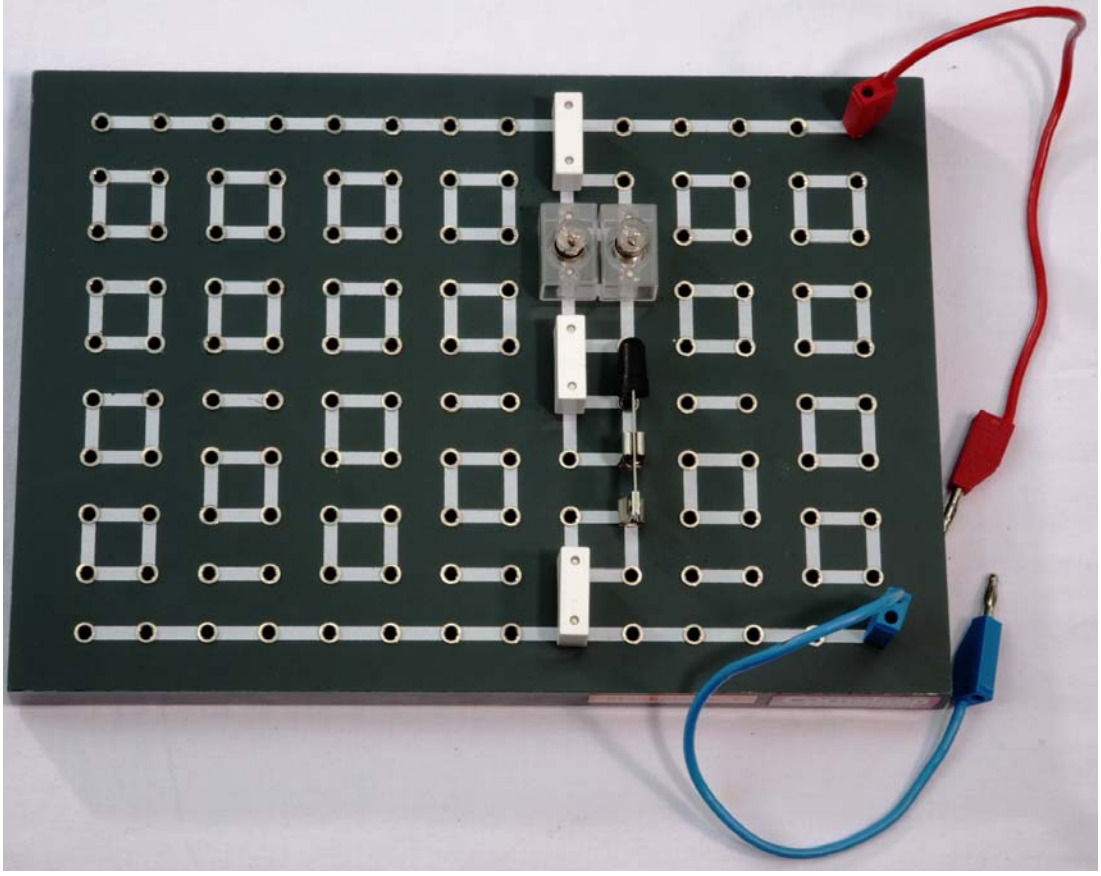

Schaltung 16

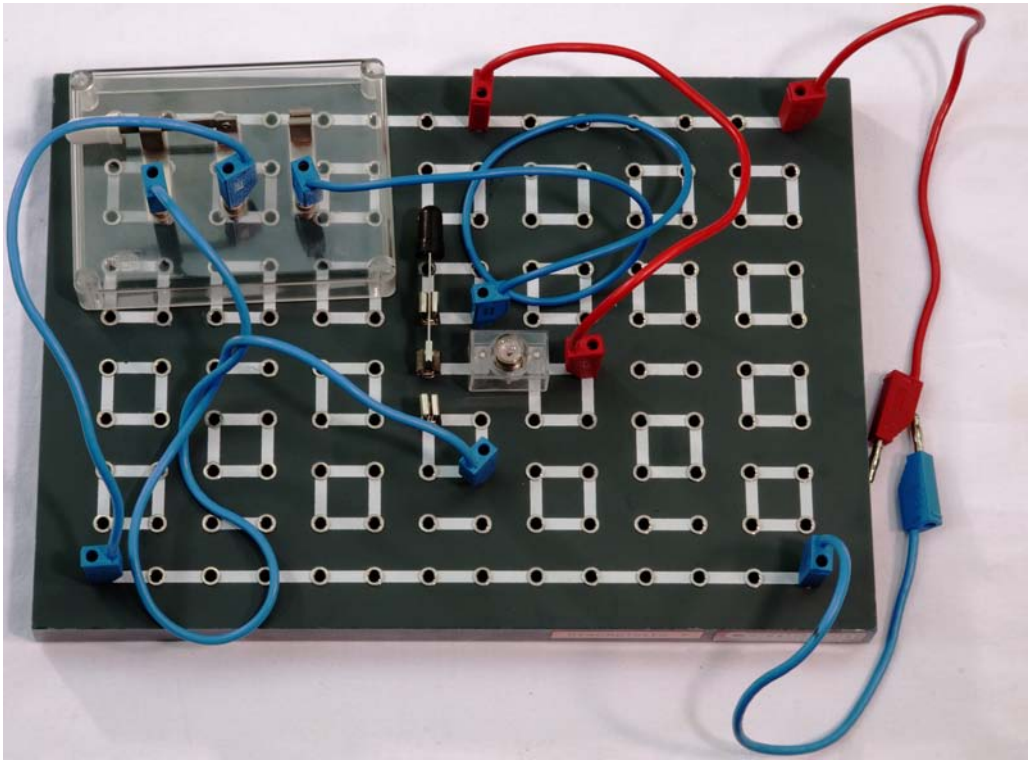